ADIÇÃO

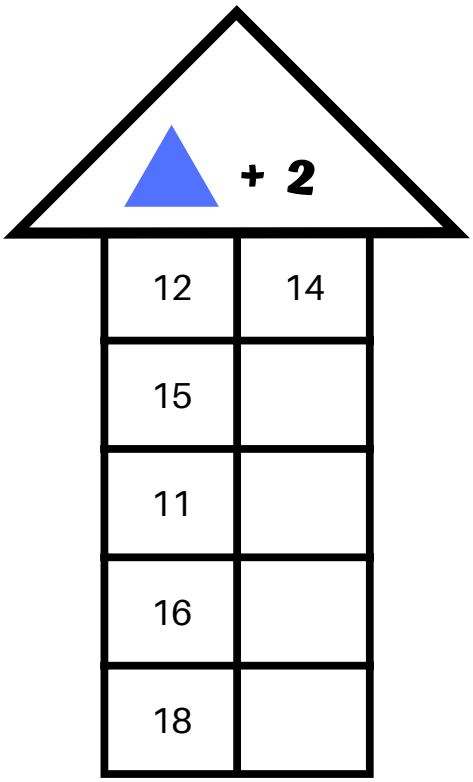

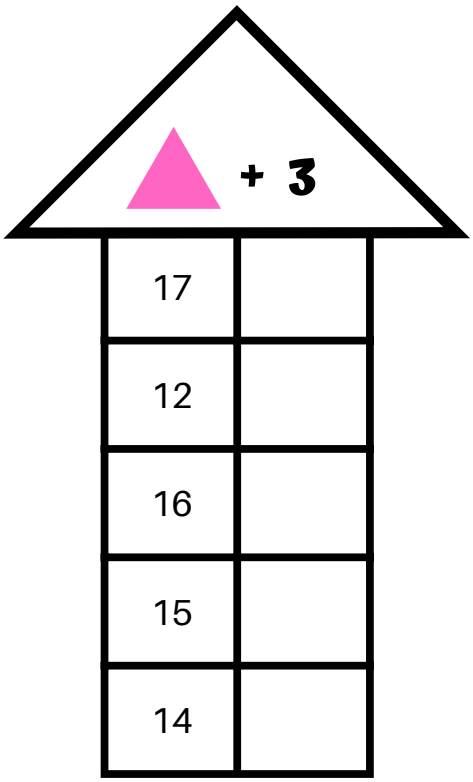

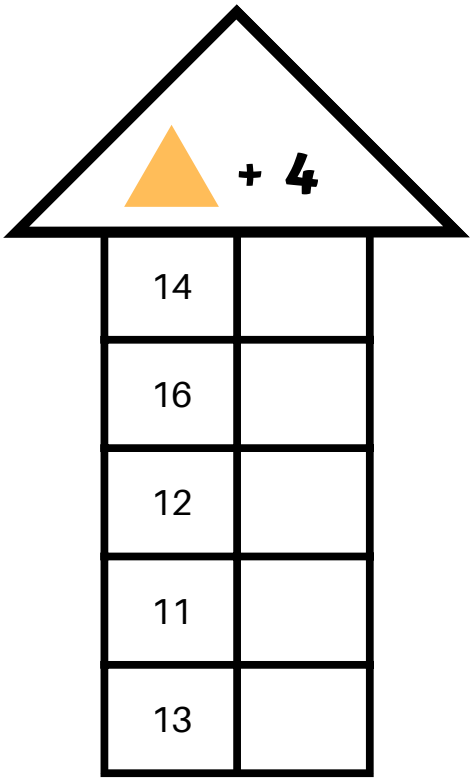

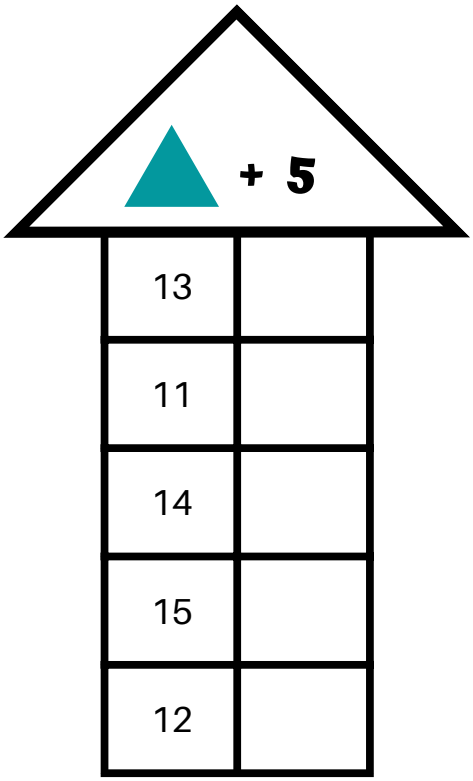

Resolva e escreva a soma