CONTANDO OS LADOS

Conte os lados de cada figura geométrica e marque a resposta correta.

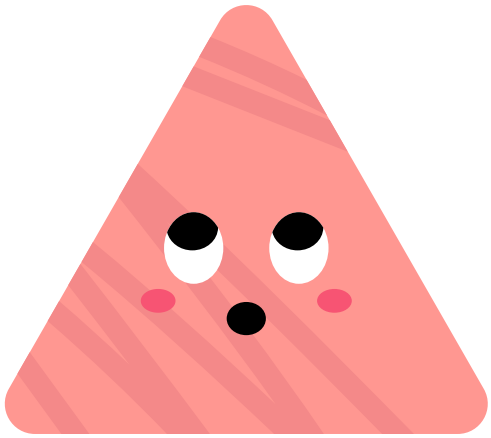

2	3	1

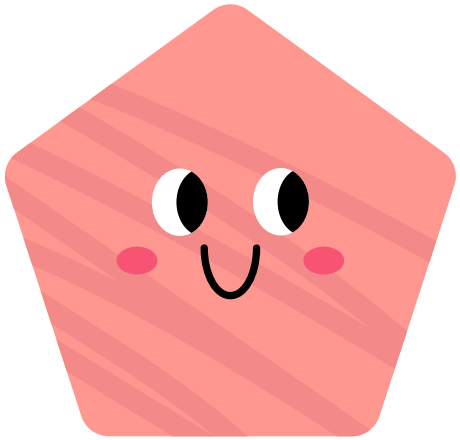

4	6	5

CONTANDO OS LADOS

Conte os lados de cada figura geométrica e marque a resposta correta.

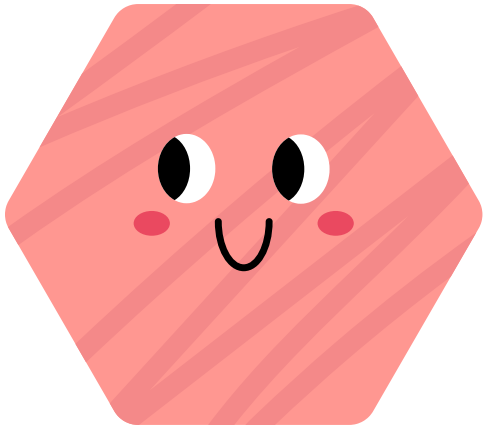

6	5	7

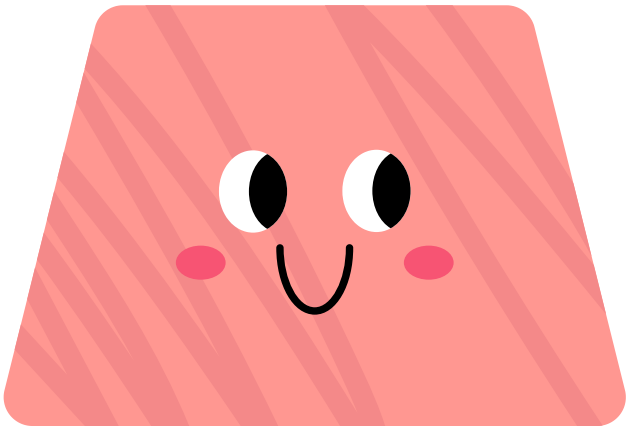

4	3	5