Estações do Ano

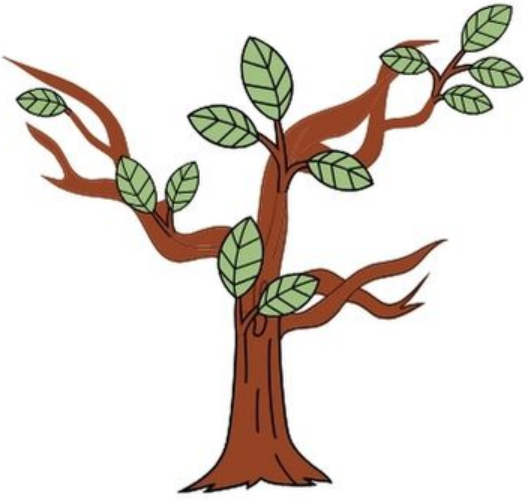

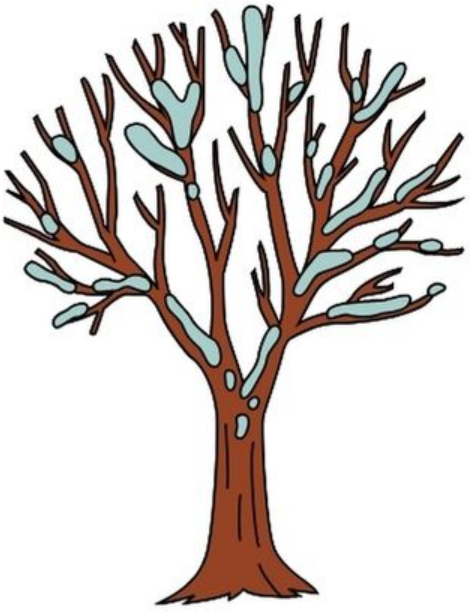

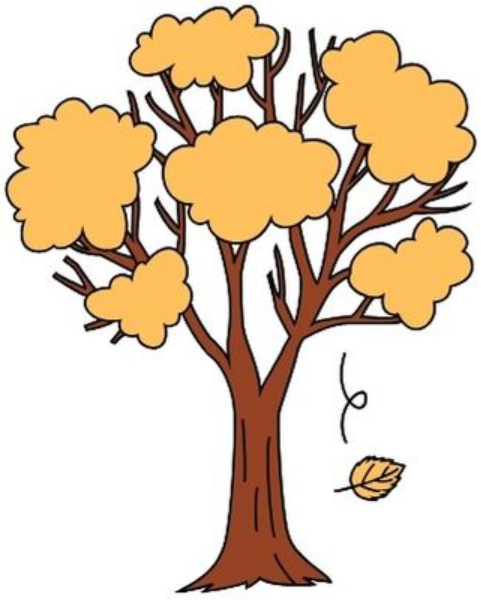

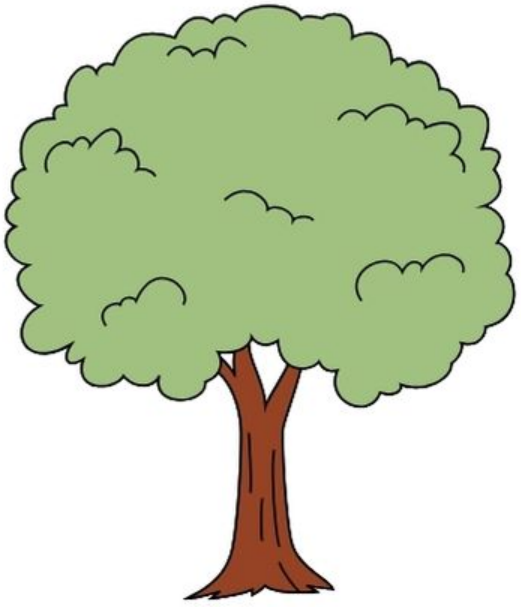

Os desenhos mostram as quatro estações do ano. Coloque-as em ordem correto, numerando-as de 1 a 4. A primeira já está numerada.

1

www.educlub.com.br